문제를 읽고 알맞은 식을 세워 답을 구하세요.

16

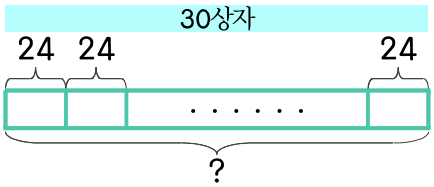

한 상자에 사과 24개씩 들어 있는 상자를 오늘 하루 동안 30상자 팔았습니다. 오늘 판 사과는 몇 개인가요?

식 _____ 답 _____

17

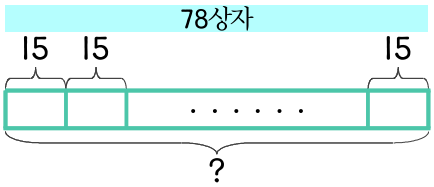

복숭아를 한 상자에 15개씩 담아서 팔고 있습니다. 복숭아 78상자를 팔았다면 판 복숭아는 몇 개인가요?

식 _____ 답 _____

18

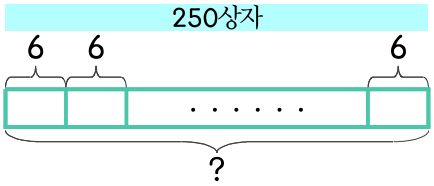

멜론이 한 상자에 6개씩 들어 있습니다. 멜론 250상자에 들어 있는 멜론은 모두 몇 개인가요?

식 _____ 답 _____

정답